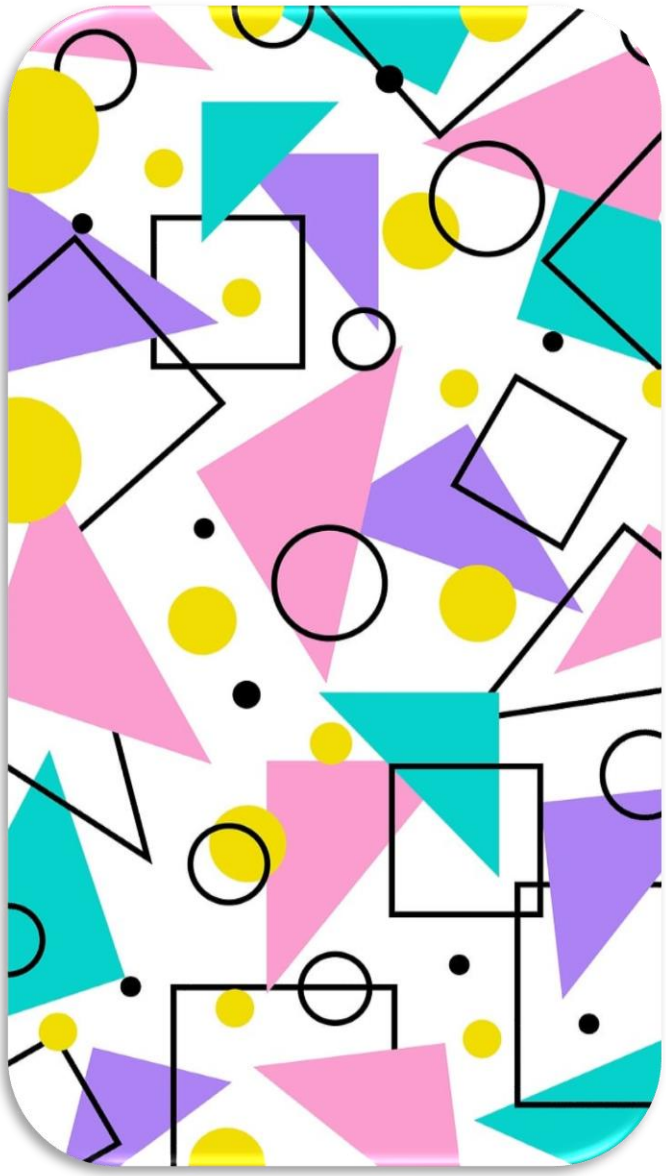

# MEETKUNDE

Eerste leerjaar

## Ruimtelijke oriëntatie

1. Waar ligt de bal? Omkring.

| | |
|---|---|
| 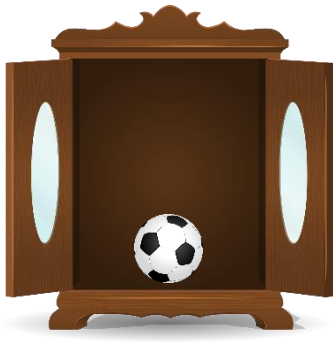 <br>in – onder – voor – achter | 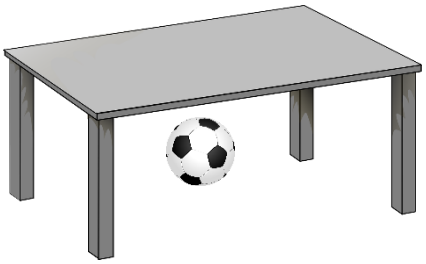 <br>in – onder – voor – achter |
| 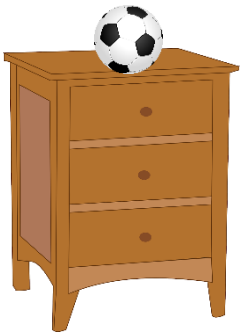 <br>in – onder – voor – op | 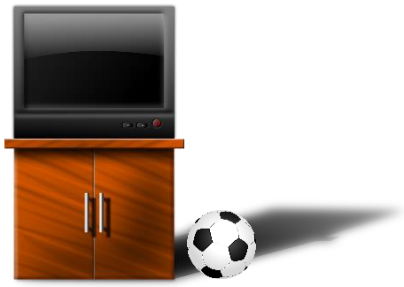 <br>in – naast – voor – op |

2. Waar zit de hond? Omkring.

| | |
|---|---|
| 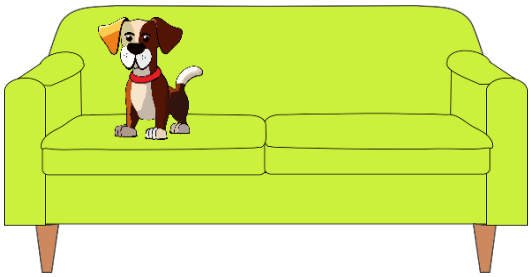 <br>links – rechts – in het midden | 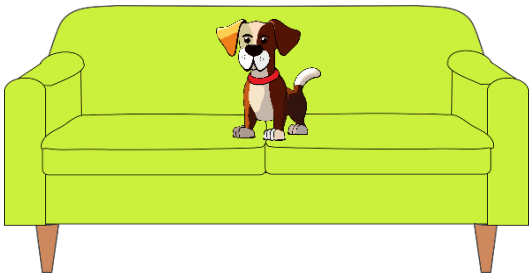 <br>links – rechts – in het midden |
| 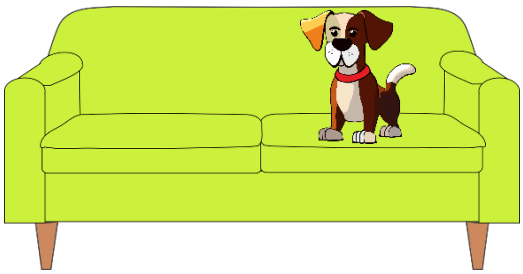 <br>links – rechts – in het midden | |

3.

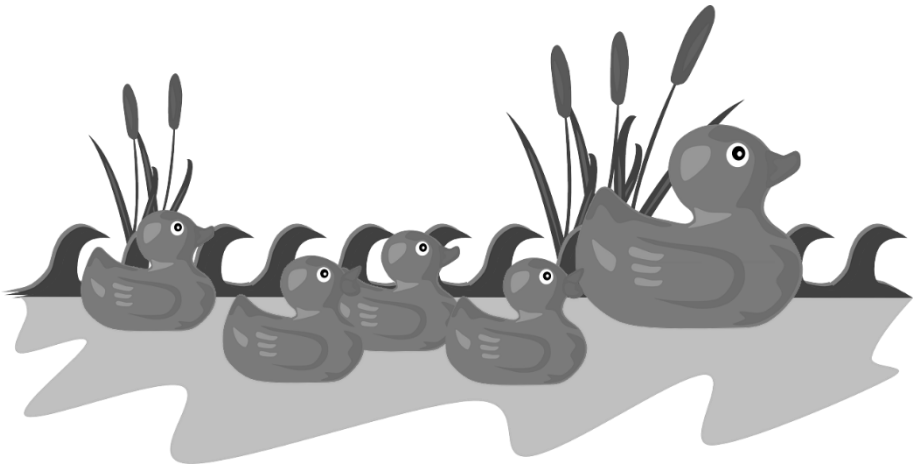

Voer uit.

Welk eendje zwemt **vooraan**? Kleur **paars**.

Welk eendje zwemt in het **midden**? Kleur **rood**.

Welk eendje zwemt **achteraan**? Kleur **bruin**.

Kleur het water **onder** de eendjes **blauw**.

Kleur de planten **achter** de eendjes **groen**.

4.

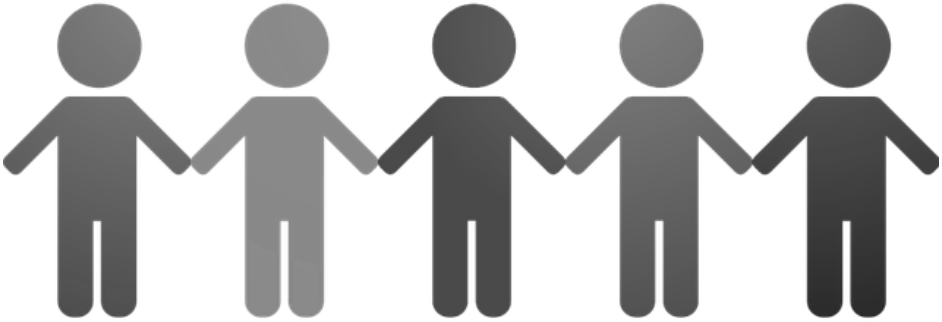

Voer uit.

Wie staat in het midden? Kleur **paars**.

Wie staat helemaal links? Kleur **rood**.

Wie staat helemaal rechts? Kleur **groen**.

Wie staat links van het groene mannetje? Kleur **blauw**.

Wie staat rechts van het rode mannetje? Kleur **oranje**.

5. Lees en doe.

| | |
|---|---|
| 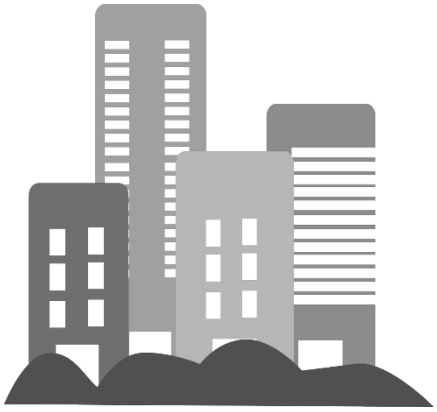 <br>Kleur het **hoogste** appartement **rood**.<br>Kleur het **kleinste** appartement **groen**. | 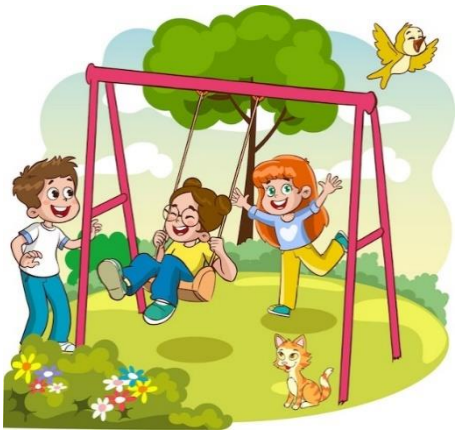 <br>Omkring het kind dat het **dichtst** bij de kat staat. |
| 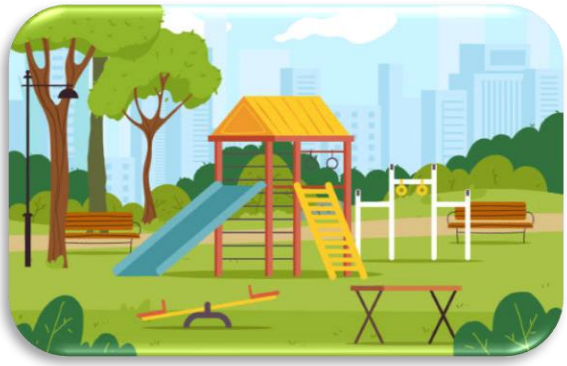 <br>Omkring de bank die **links** staat. | 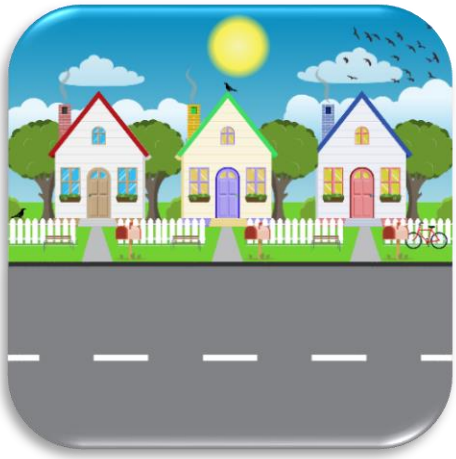 <br>Omkring het **middelste** huis. |
| 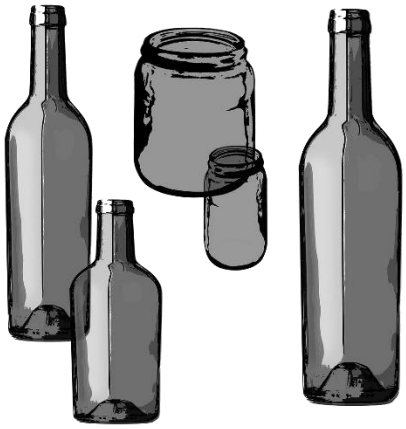 <br>Kleur de twee flessen die ongeveer **even hoog** zijn. | 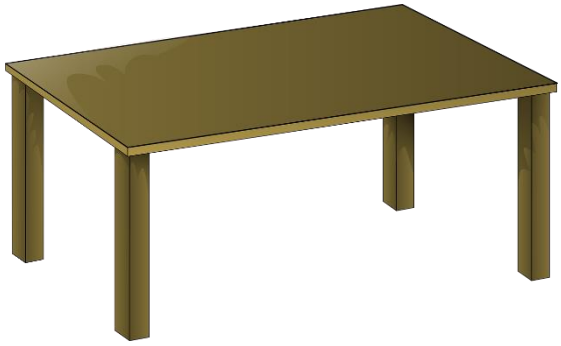 <br>Teken een vaas **op** de tafel.<br>Teken een tapijt **onder** de tafel. |

## Patronen

1.

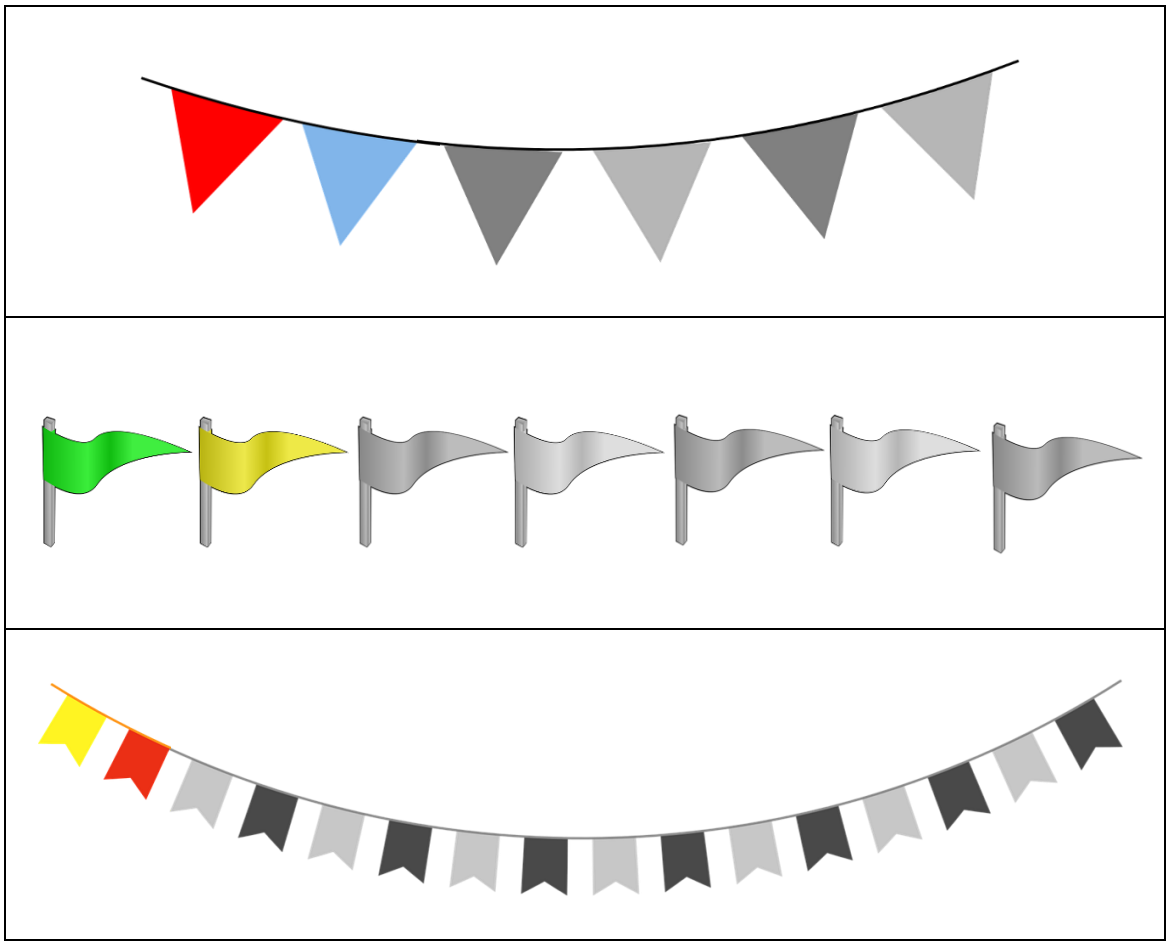

Kleur verder.

2.

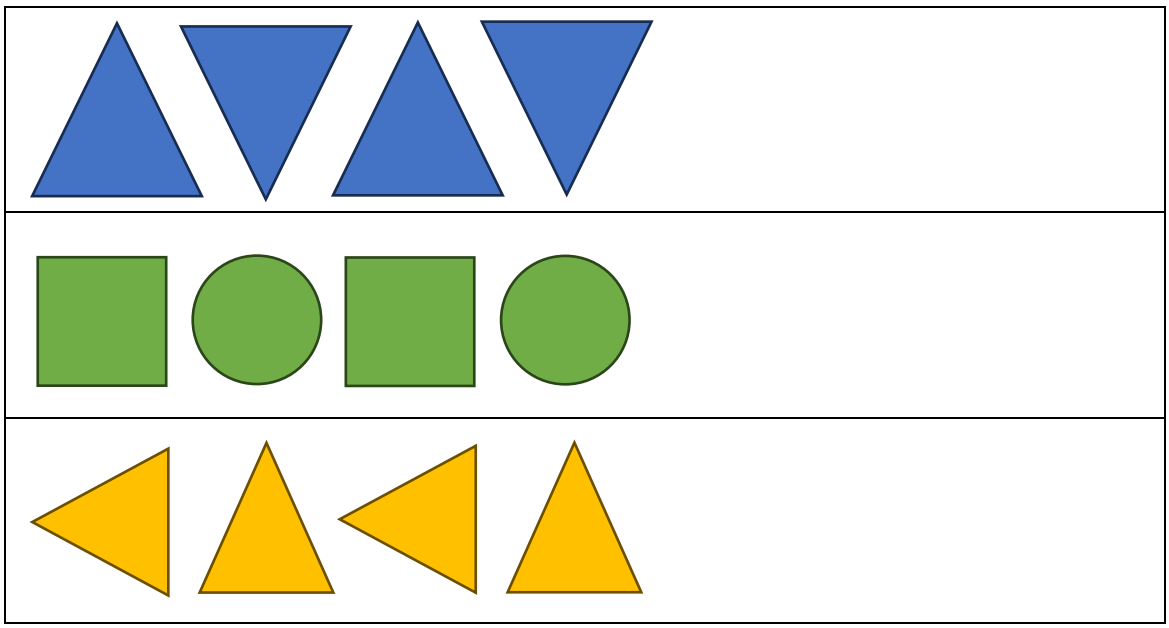

Teken verder.

3.

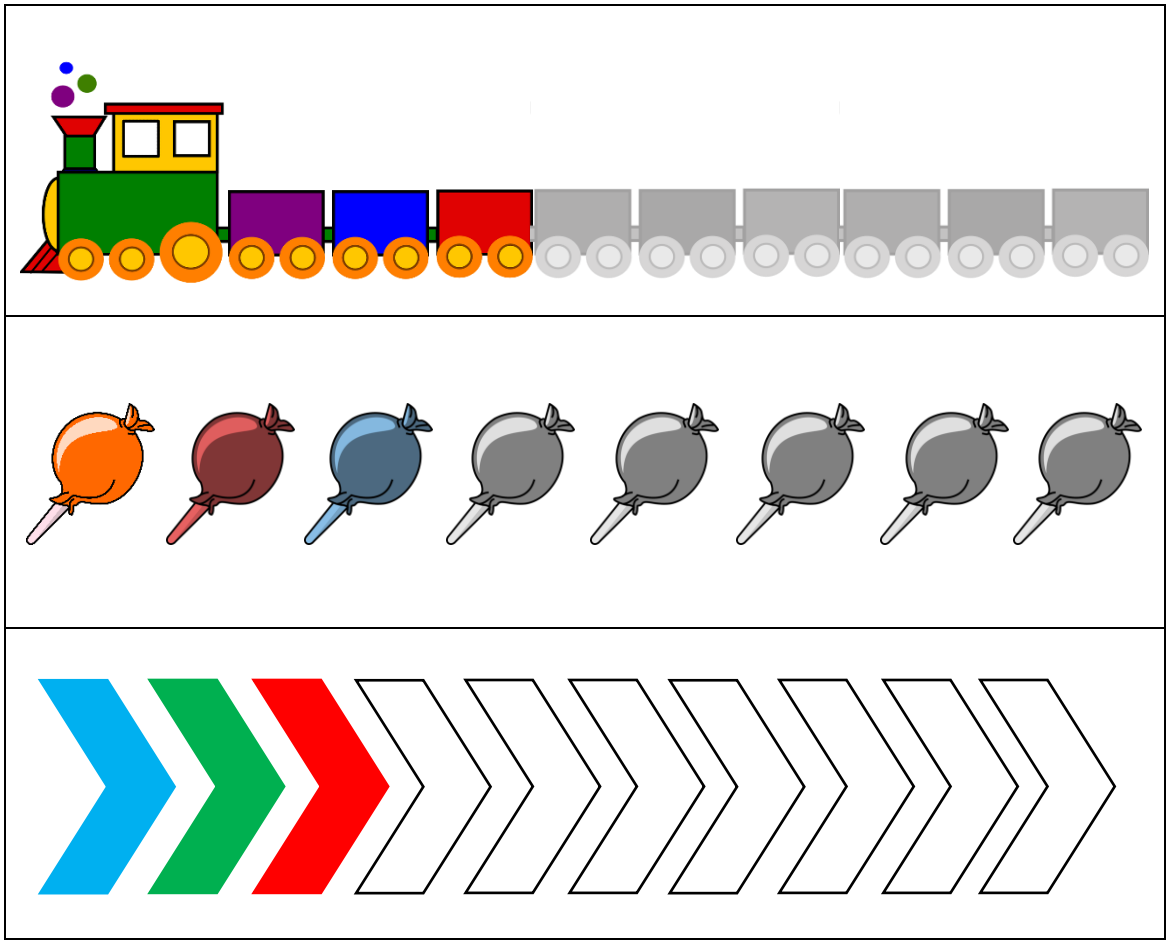

Kleur verder.

4.

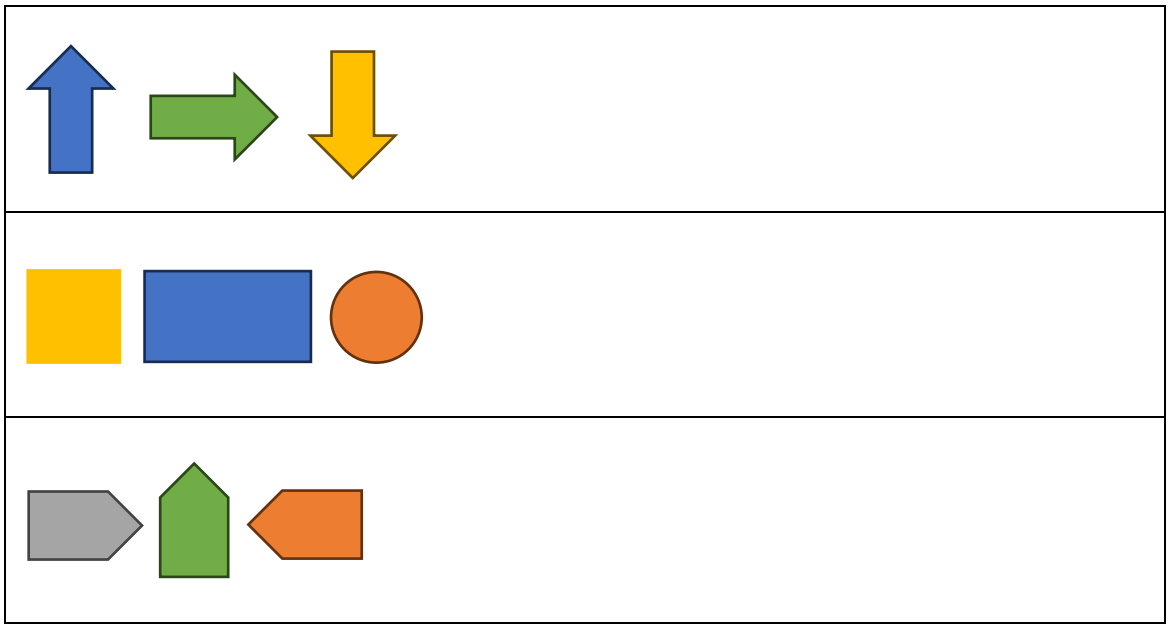

Teken en kleur verder.

## Weg- en plaatsbeschrijving

1.

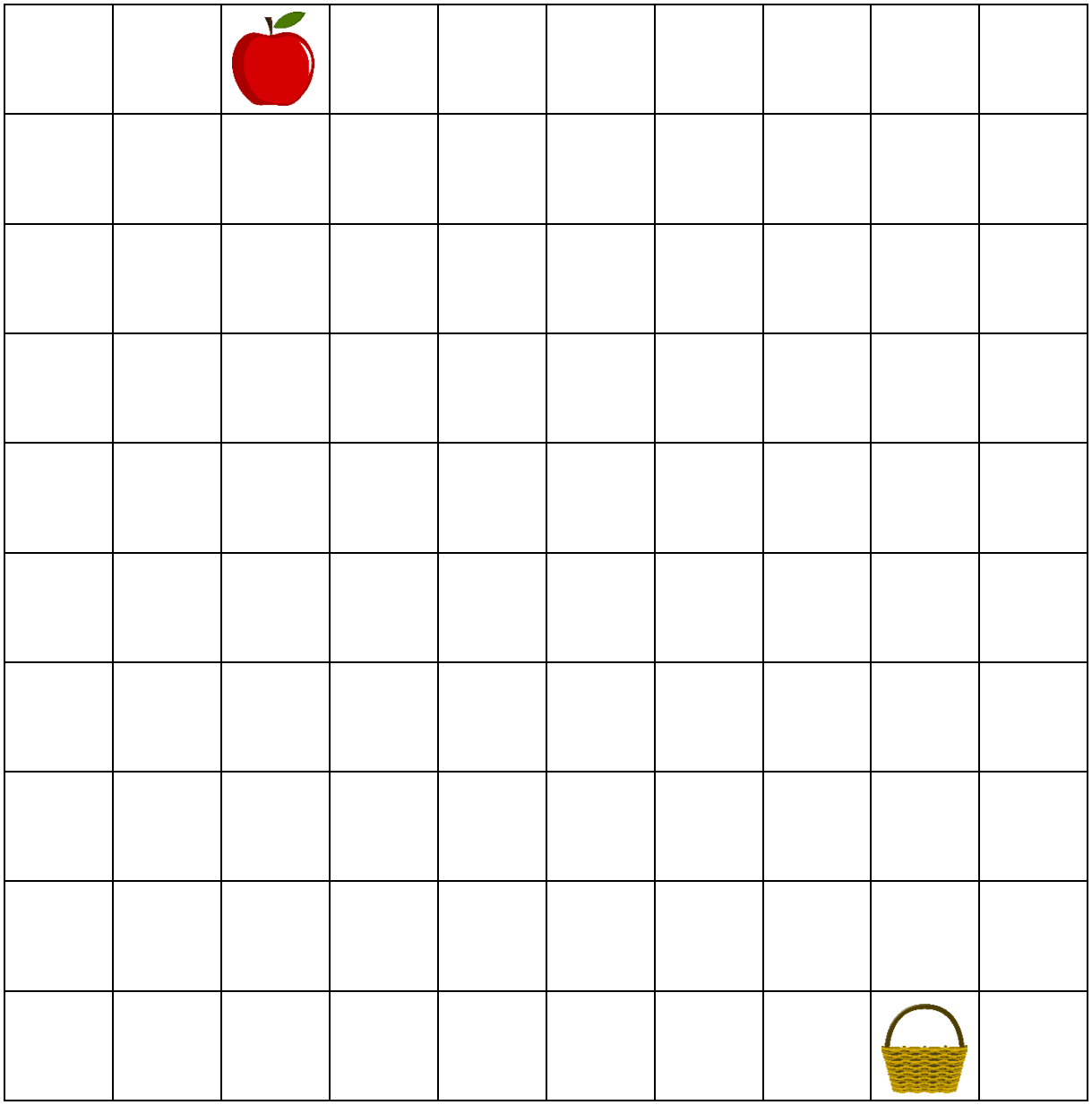

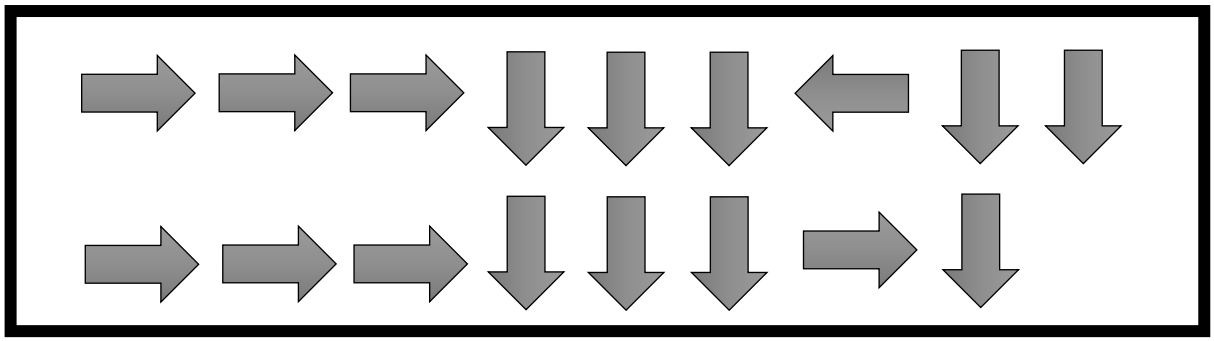

Breng de appel naar de mand. Volg de pijlen.

2.

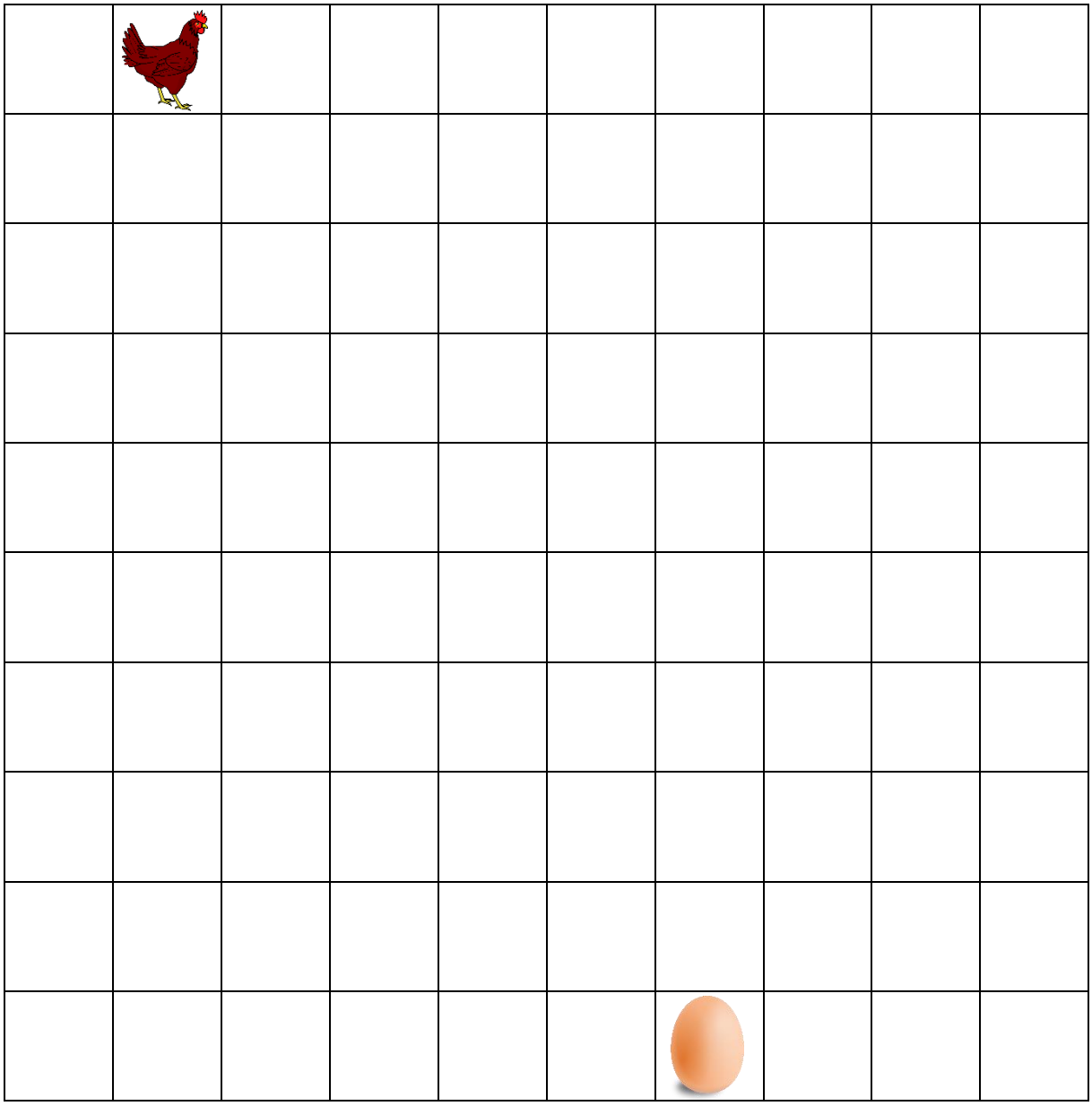

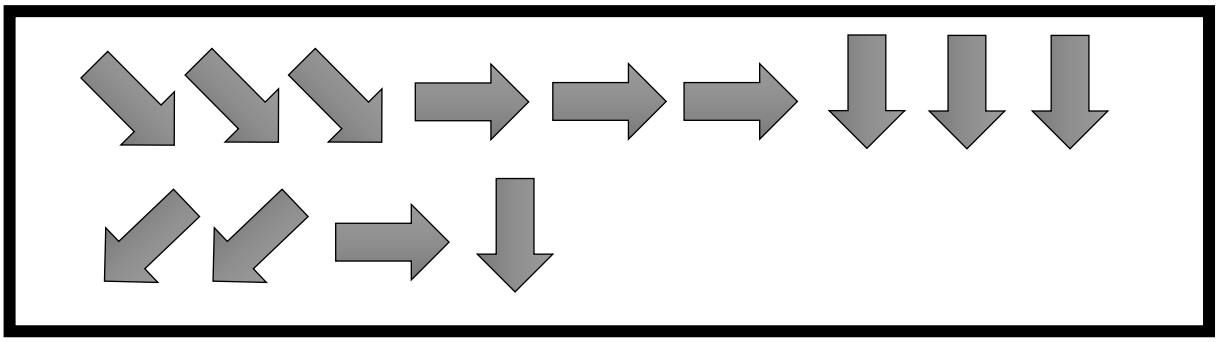

Breng de kip naar het ei. Volg de pijlen.

## Driedimensionale situaties

1.

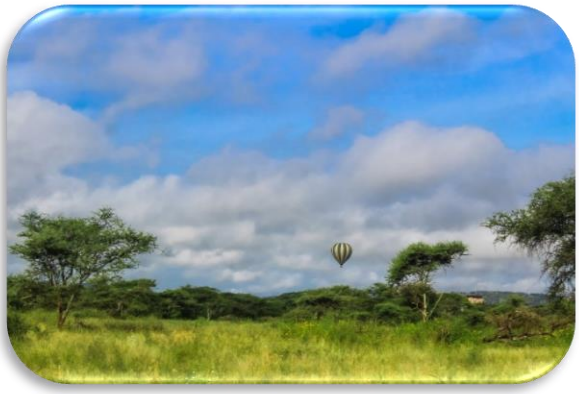

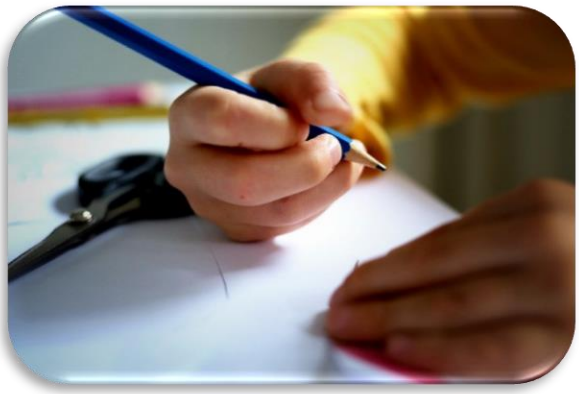

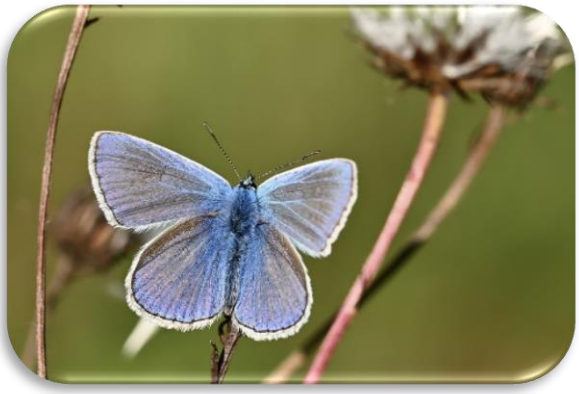

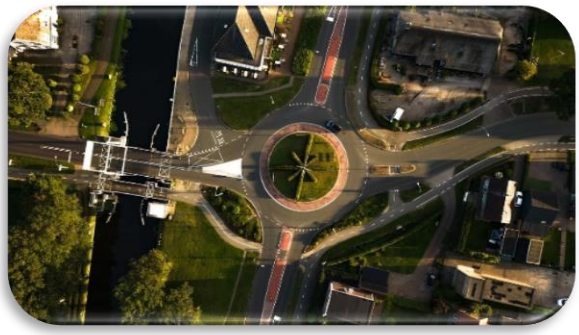

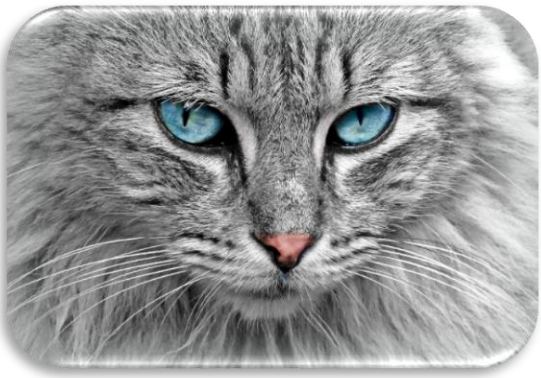

Welke foto's zijn genomen van **dichtbij**? Kleur **groen**.
2. Welke foto's zijn genomen van **veraf**? Kleur **blauw**.

3.

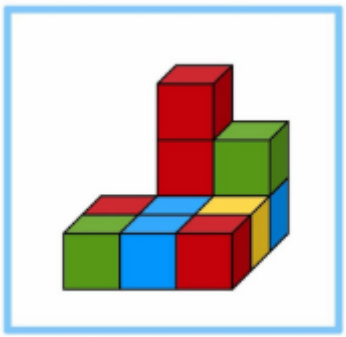

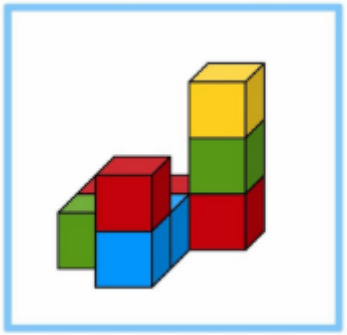

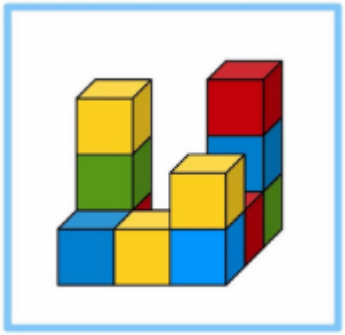

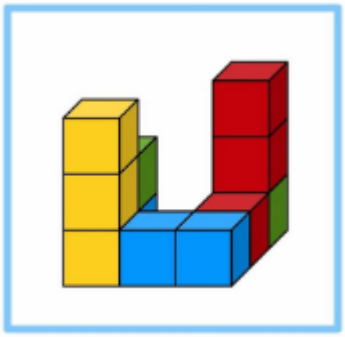

Tel het aantal blokken. Schrijf op.

4.

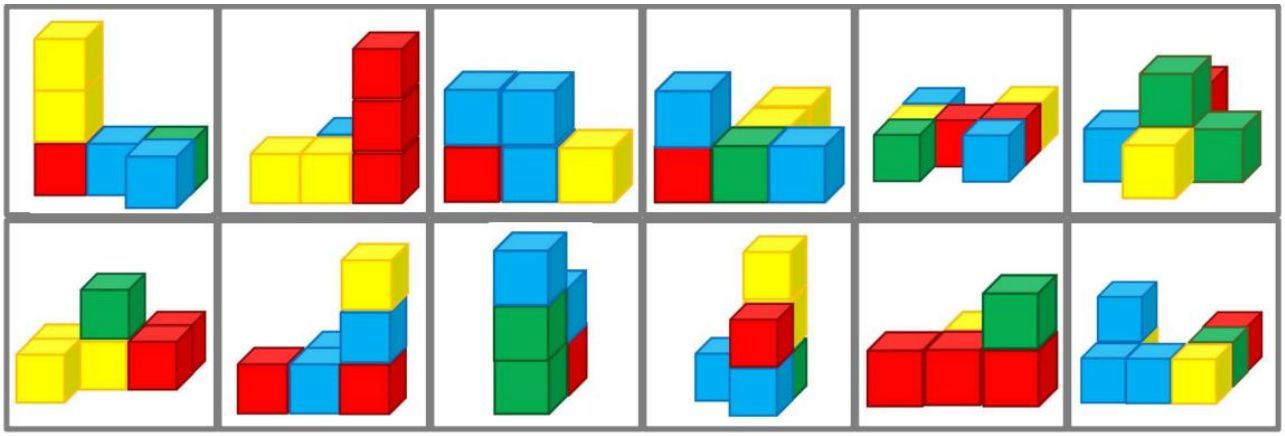

Bouw na.

# Spiegelingen

1.

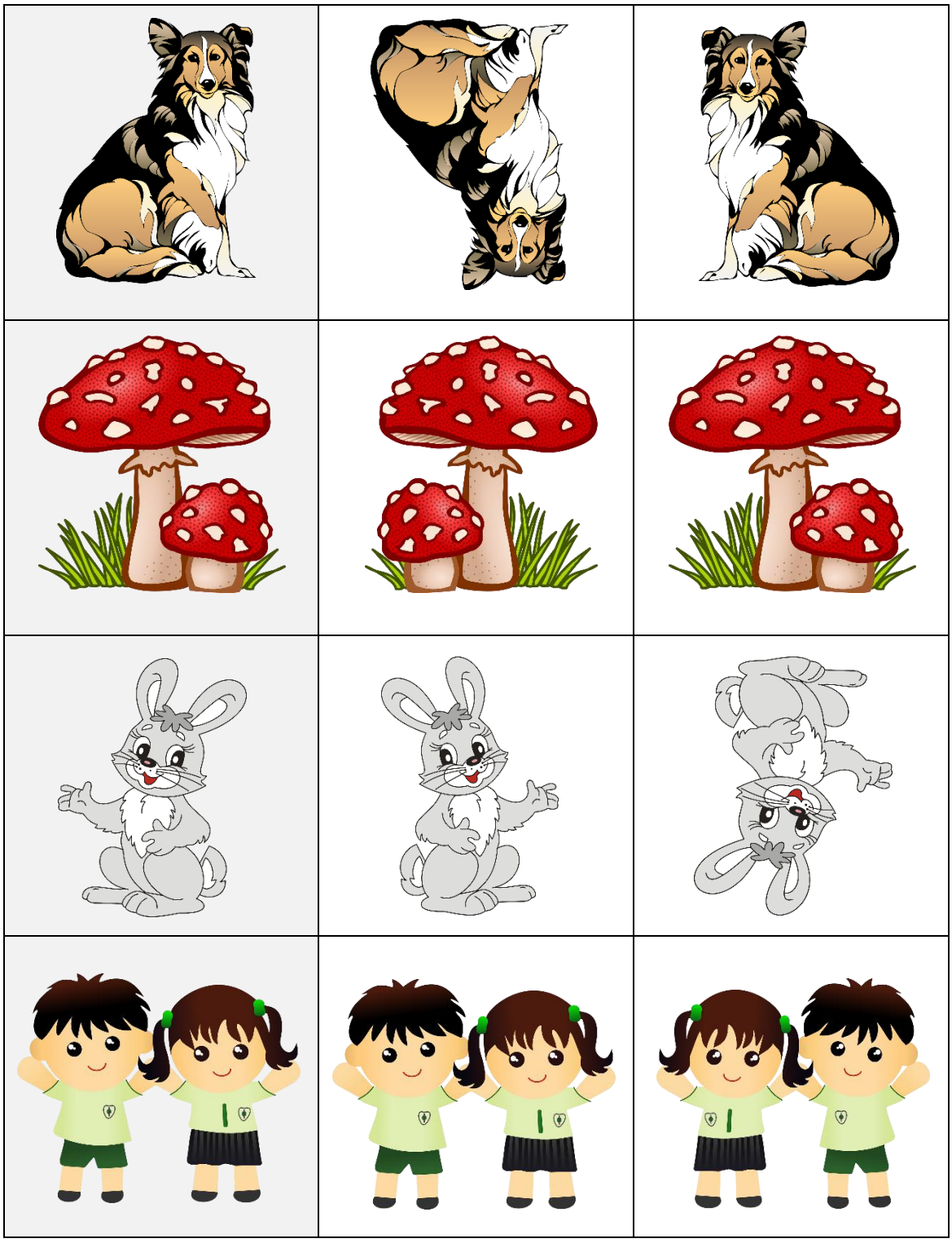

Welk spiegelbeeld is juist? Kleur.

## Gelijke vormen en oppervlakken

1.

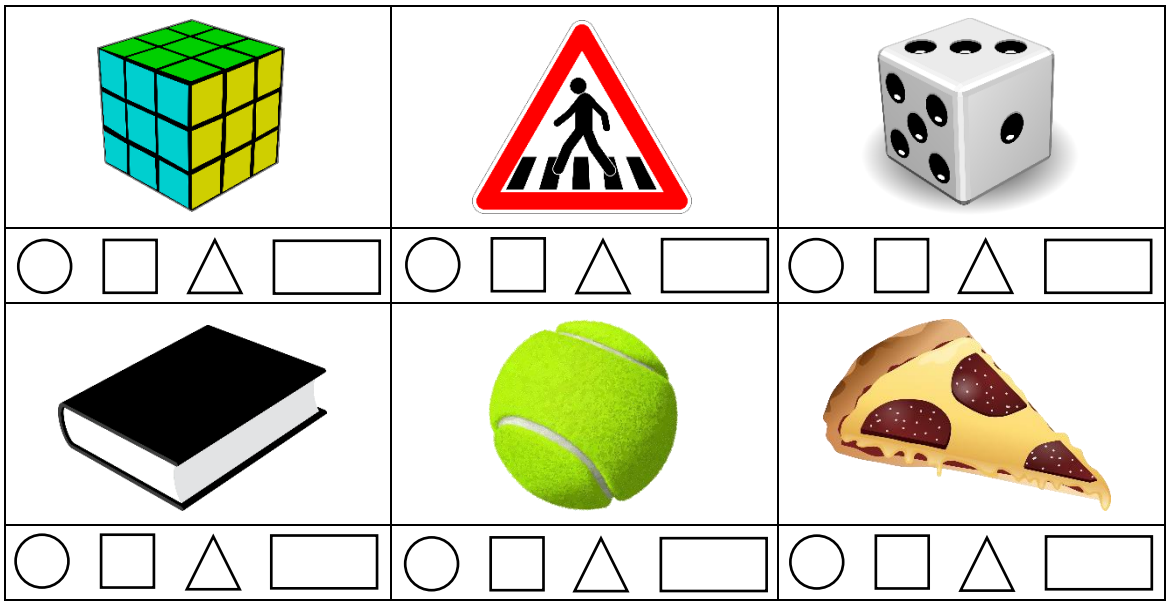

Welke vorm herken je? Kleur.

2.

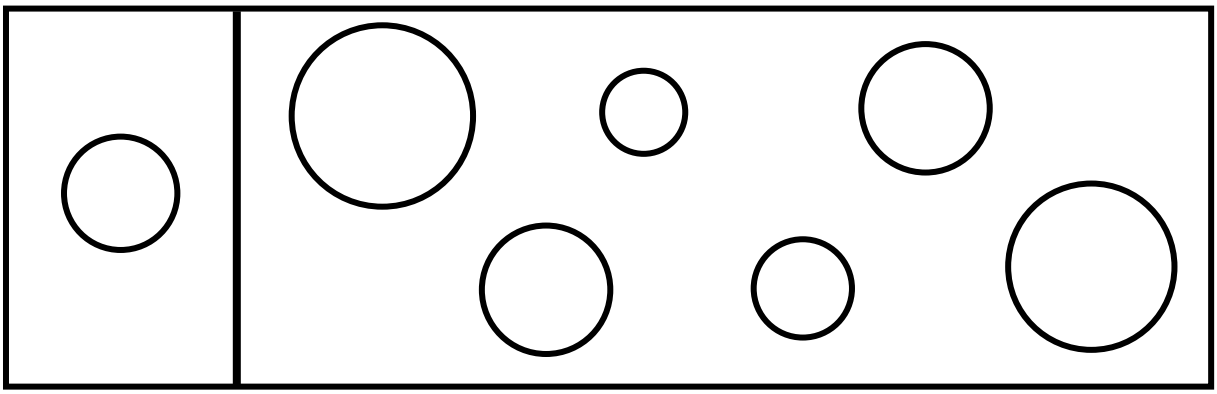

Welke zijn **groter**? Kleur **blauw**.

3.

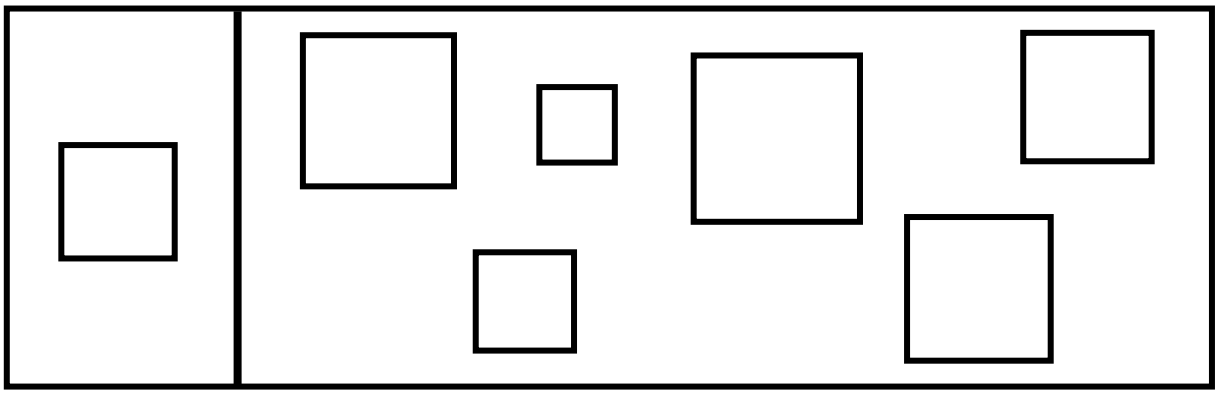

Welke zijn **kleiner**? Kleur **rood**.

4.

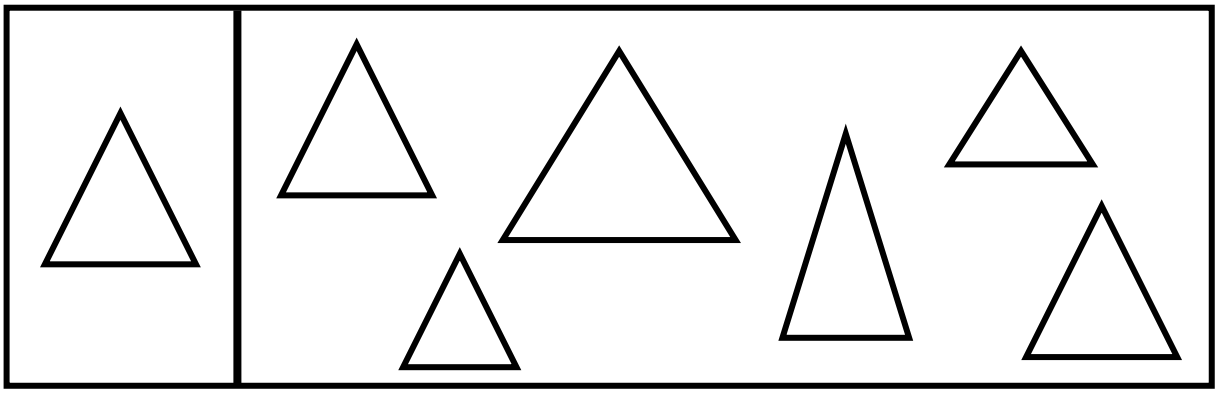

Welke zijn **even groot**? Kleur **groen**.

5.

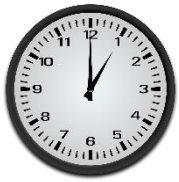

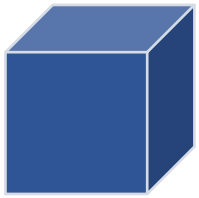

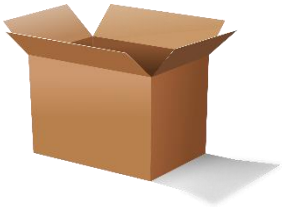

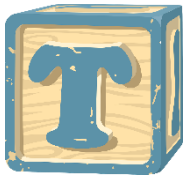

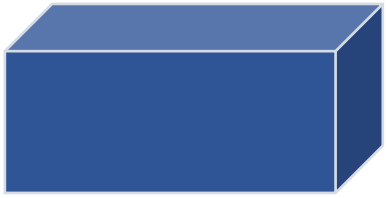

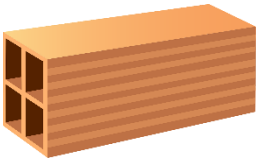

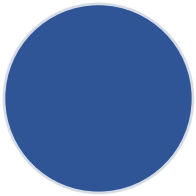

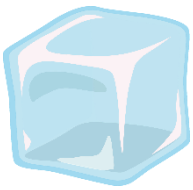

Welke vorm herken je? Verbind.

6.

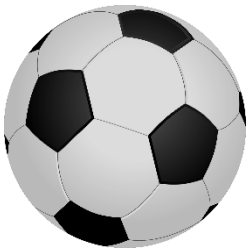

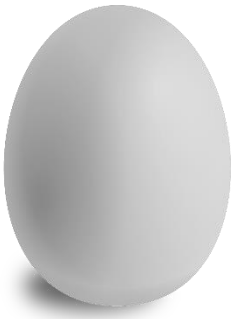

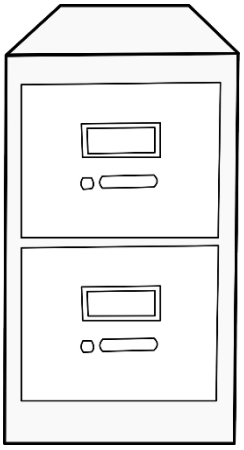

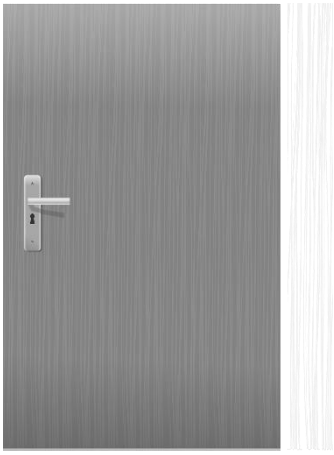

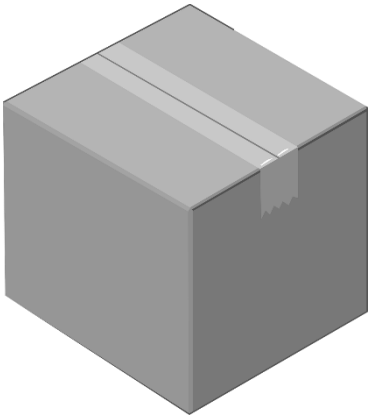

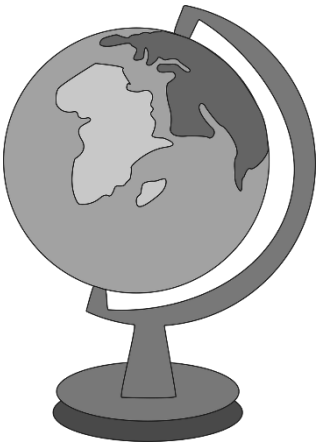

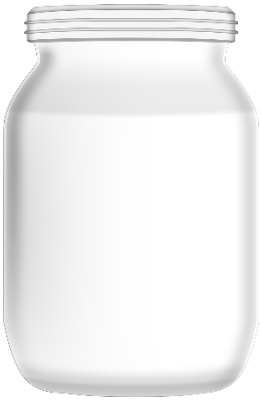

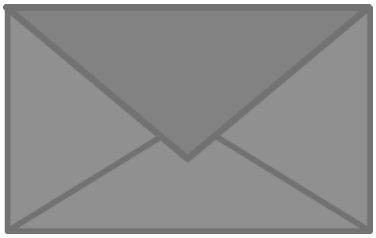

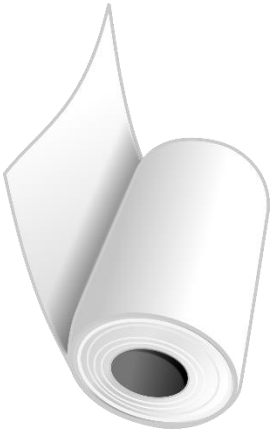

Kleur alle **gebogen** oppervlakken **blauw**.
   Kleur alle **vlakke** oppervlakken **groen**.

# Bronnen

David, J. (2021, maart 8). *Blokkenbouwsels: Mini Loco - Downloadbaar lesmateriaal - KlasCement*. Opgehaald van klascement.net: https://www.klascement.net/downloadbaar-lesmateriaal/122293/blokkenbouwsels-mini-loco/

*Meer dan 1 miljoen prachtige gratis afbeeldingen - Pixabay*. (sd). Opgehaald van pixabay.com: https://pixabay.com/nl/

wailly, I. (2019, maart 25). *Grondplan bij een blokkenbouwsel: Werkblad - Downloadbaar lesmateriaal - KlasCement*. Opgehaald van klascement.net: https://www.klascement.net/downloadbaar-lesmateriaal/91295/grondplan-bij-een-blokkenbouwsel-werkblad/?previous